10'a Tamamıyorum

Adı: .....
Soyadı: .....
Sınıfı: .....

- Aşağıdaki görsellerin 10 tane olması için eksik görselleri çizelim. Tablolarda onar tane şekil olmalı.

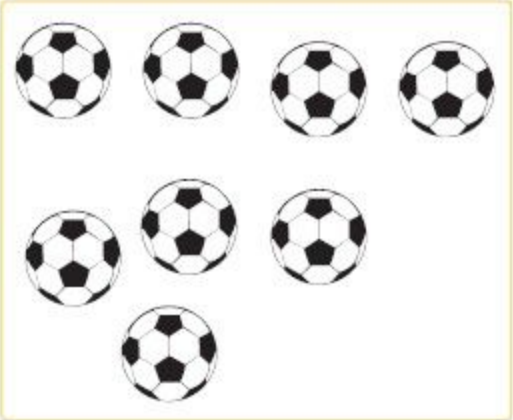

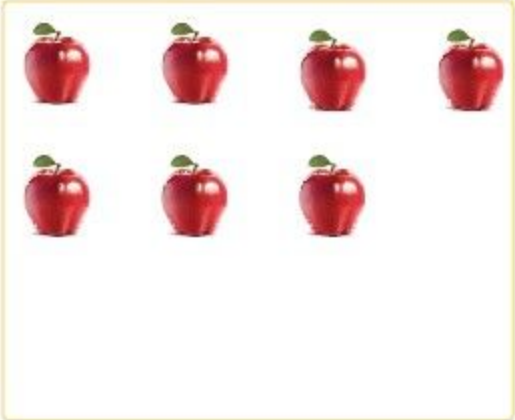

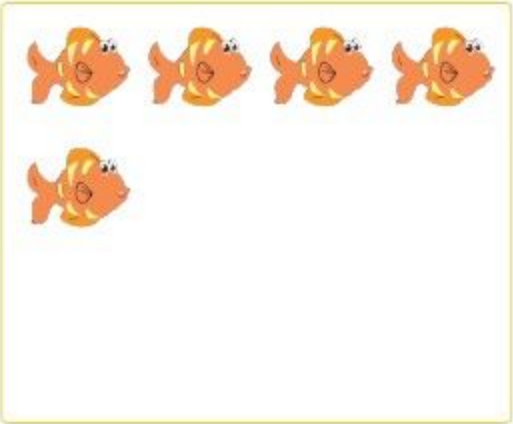

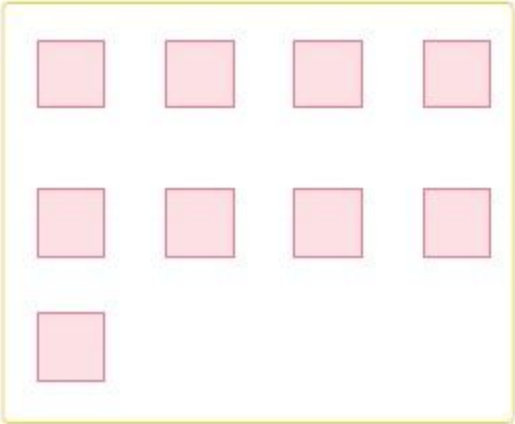

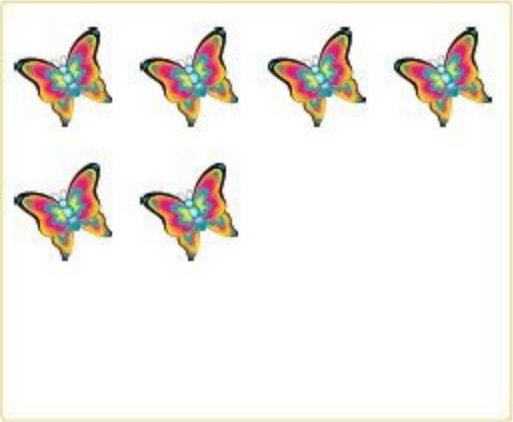

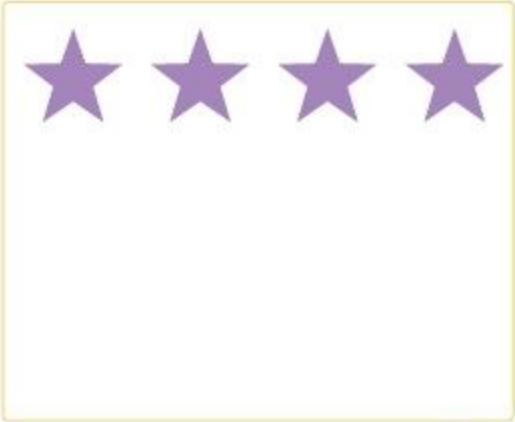

- Abaküslerdeki boncukları, verilen sayılara göre boyayalım.

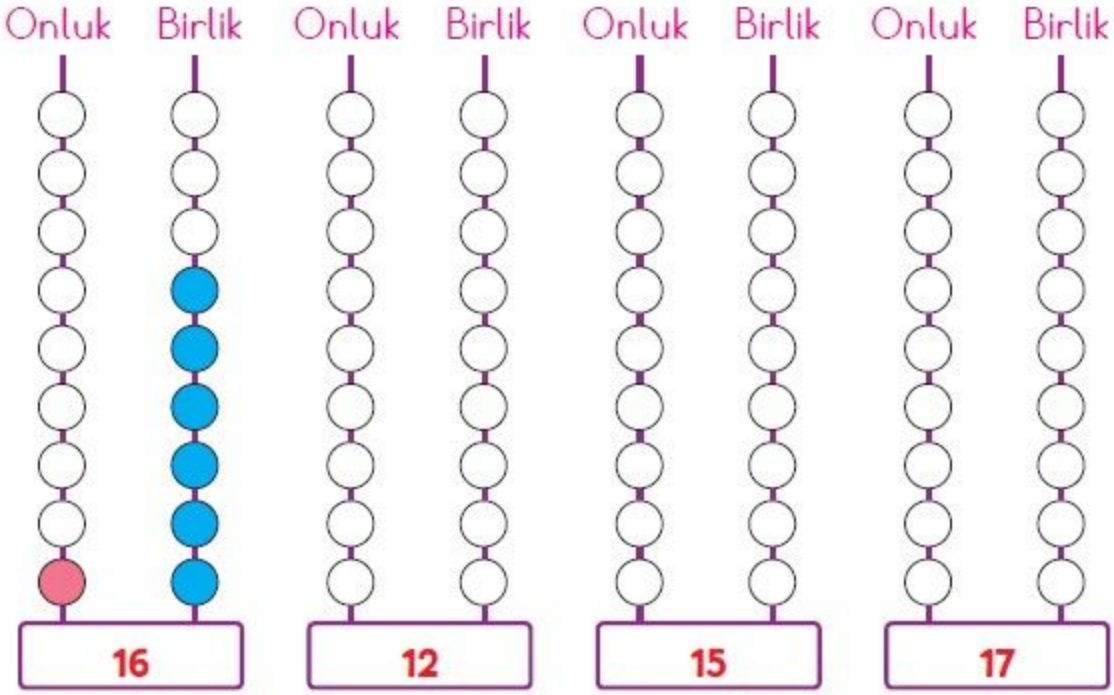

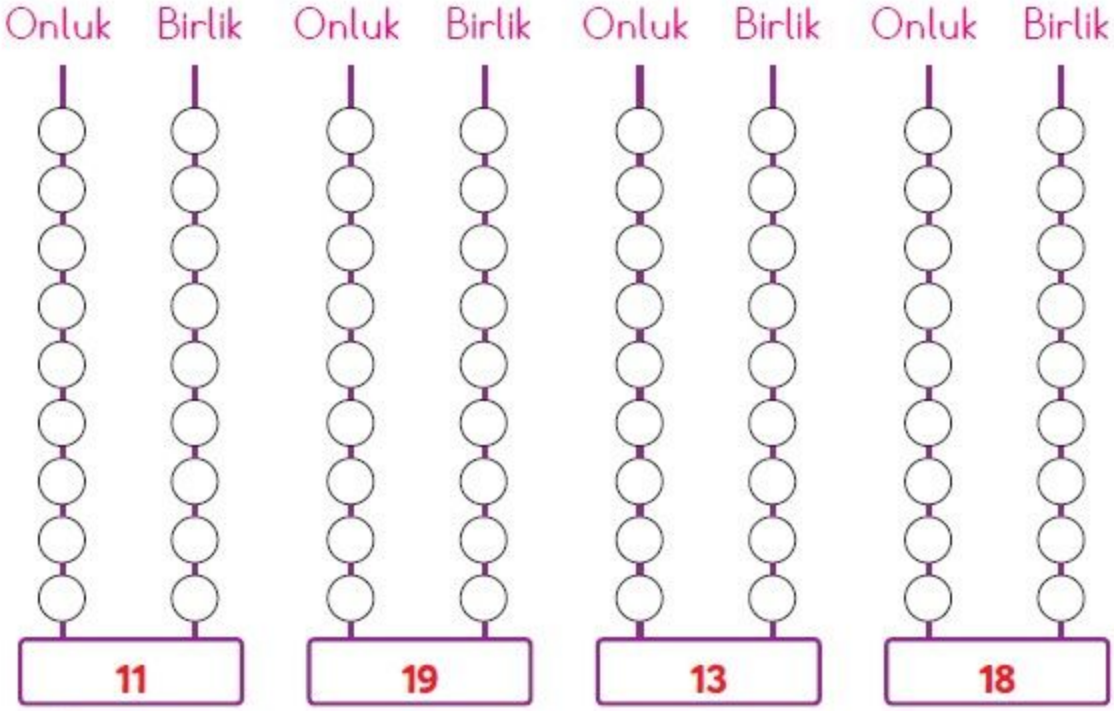

Onluk ve Birlik Kavramını Öğreniyorum

Adı: .....
Soyadı: .....
Sınıfı: .....

- Aşağıdaki abaküslerin ifade ettiği sayıları boşluklara yazalım.

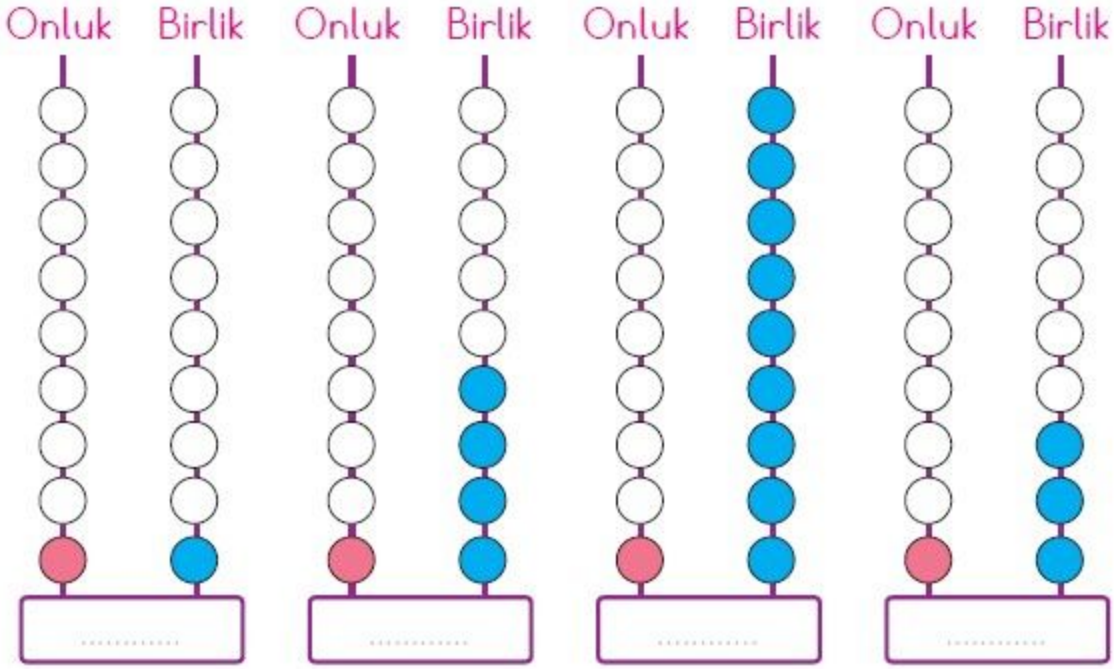

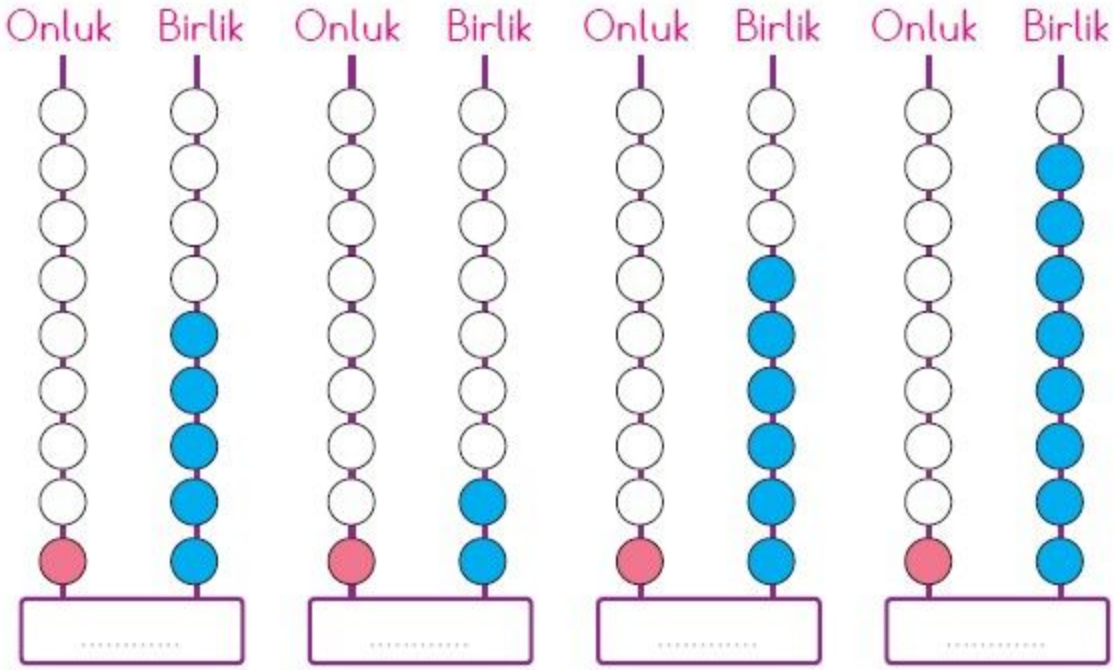

- Aşağıdaki tablolardaki boşlukları dolduralım.

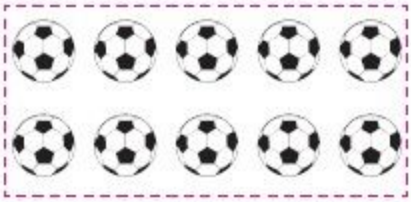

Onluk	Birlik
1	2
12	

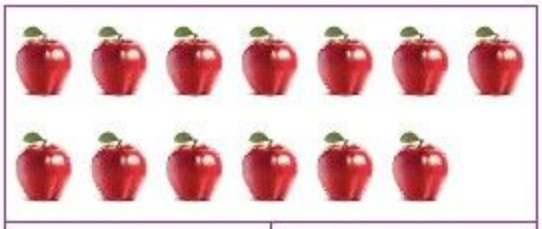

Onluk	Birlik

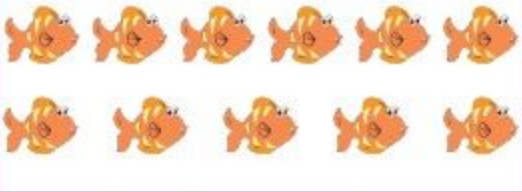

Onluk	Birlik

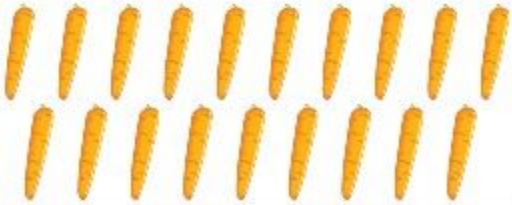

Onluk	Birlik

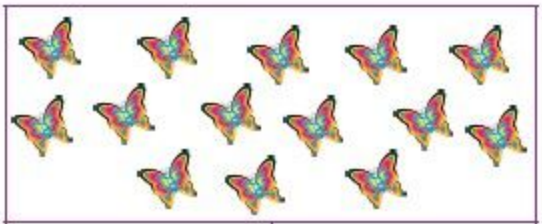

Onluk	Birlik

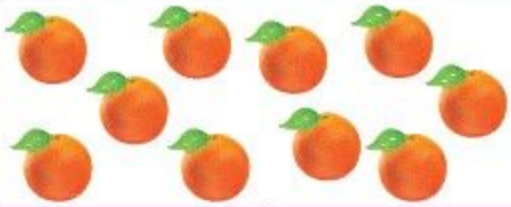

Onluk	Birlik

Onluk ve Birlikleri Yazıyorum

Adı: .....
Soyadı: .....
Sınıfı: .....

- Aşağıdaki tablolardaki boşlukları dolduralım.

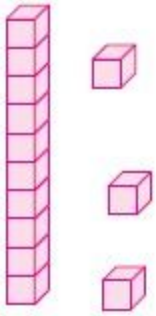

Onluk	Birlik

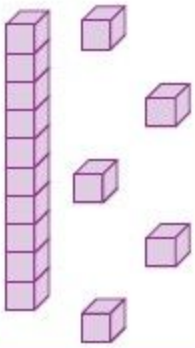

Onluk	Birlik

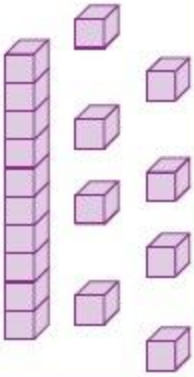

Onluk	Birlik

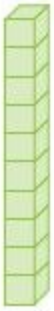

Onluk	Birlik

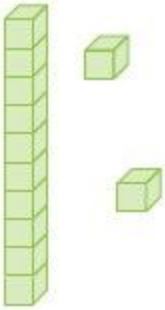

Onluk	Birlik

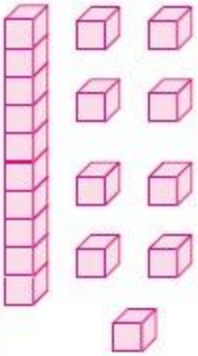

Onluk	Birlik

- Bebeği biberona ulaştırmak için yönergeye göre her satırda istenen kutucuğu boyayalım.

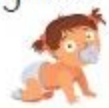

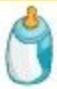

1. satır	on bir	on üç	on sekiz	on altı	on yedi
2. satır	on beş	on	on üç	on sekiz	on bir
3. satır	on sekiz	on yedi	on altı	on beş	on dört
4. satır	on beş	on dört	on üç	on iki	on iki
5. satır	on sekiz	on dokuz	on altı	on	on üç
6. satır	on yedi	on altı	on bir	on üç	on iki
7. satır	on beş	on altı	on dört	on iki	on beş
8. satır	on bir	on iki	on üç	on dört	on yedi

1. satır: 1 onluk + 3 birlik = ...

2. satır: 1 onluk + 0 birlik = ...

3. satır: 1 onluk + 8 birlik = ...

4. satır: 1 onluk + 5 birlik = ...

5. satır: 1 onluk + 9 birlik = ...

6. satır: 1 onluk + 1 birlik = ...

7. satır: 1 onluk + 2 birlik = ...

8. satır: 1 onluk + 4 birlik = ...