KARGA İLE SÜRAHİ

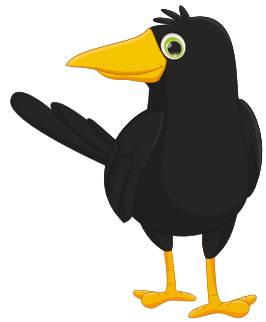

Kuraklık zamanıydı. Çok susuz kalmış ve çok yorgun olan bir karga, günlerdir su bulmak umuduyla kanat çırpıyor ama bir türlü su bulamıyordu. Dili gagasına yapışmış bir hâldeydi ve kanat çırpmaya da gücü kalmamıştı. Tam ümidini kesmişken kocaman bir sürahi gördü. Zorlukla sürahinin yanına ulaştı.

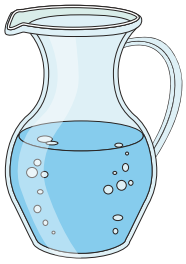

Sürahinin dibinde azıcık su vardı ama o suya ulaşması mümkün değildi. Sürahiyi devirip dökülecek suyu içmeyi düşündü. Ama yorgun kanatları sürahiyi deviremedi. Sürahiyi çatlatıp kırmayı denedi ama başaramadı. Tam vazgeçmek üzereydi ki çevresinde irili ufaklı taşlar gördü. "Tamam," dedi karga, "İşte çözümü buldum." Hemen etraftaki küçük taşları toplayıp sürahinin içine atmaya başladı. Her attığı taştan sonra su, sürahinin dibinden biraz daha yukarıya çıkıyordu.

Az sonra karganın içebileceği seviyeye ulaştı. Karga suyunu içerken "Her zorluğun bir çaresi mutlaka vardır. Yeter ki vazgeçmeyelim." diye düşünüyordu.

Ezop

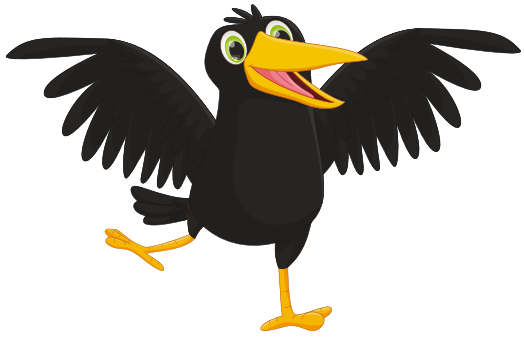

1. Metne göre doğru ifadeler için yeşil, yanlış olanlar için pembe kutucukları işaretleyiniz.

is	ye	Karganın kanat çırpacak gücü kalmamıştı.
in	ter	Karga kuraklıktan dolayı çok mutluydu.
sen	siz	Karga sürahinin içine küçük taşlar attı.
na	ba	Sürahideki suya attığı taşlar nedeniyle surahi kırıldı.
sı	şa	Sürahinin dibindeki su kargaya fazla geldi.
rır	sın	Karganın yorgunluktan dili gagasına yapmıştı.
dır	sın	Karga sürahideki suyu devirdi.

İşaretlediğiniz kutucuklardaki heceleri sırasıyla birleştirip şifreyi çözünüz.

2. Metnin konusunu yazınız.

.....

.....

.....

.....

3. Metne göre soruların yanıtlarına ait görselleri işaretleyiniz.

Kim bir türlü su bulamıyordu?

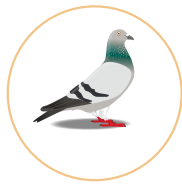
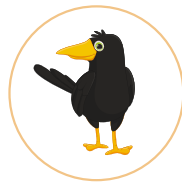
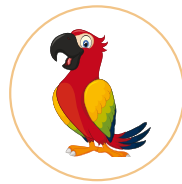

Karga ümidi kes-mişken ne gördü?

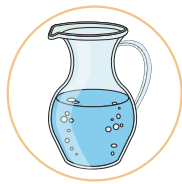
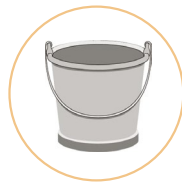
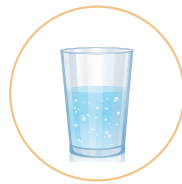

Karga sürahinin içine ne atıyordu?

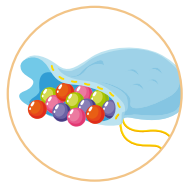
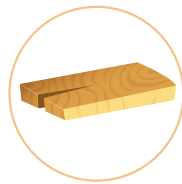
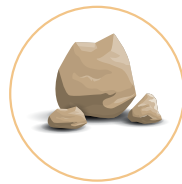

Sürahinin dibinde ne kadar su vardı?

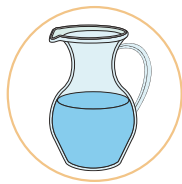
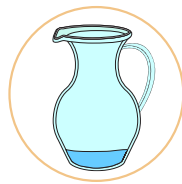
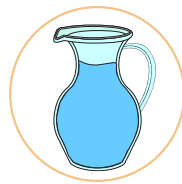

4. Karttaki ifadeye göre soruları yanıtlarıyla eşleştiriniz.

Her zorluğun bir çaresi mutlaka vardır. Yeter ki vazgeçmeyelim.

Harf sayısı kaçtır?

Hece sayısı kaçtır?

Ünsüz sayısı kaçtır?

35 53 56

21 27 31

31 32 33

5. Yaşadığınız bir zorluğu yazınız. Bu zorluğun üstesinden nasıl geldiğinizden bahsediniz.

Yaşadığım zorluk:

Bu zorluğun üstesinden nasıl geldim?

Örüntü

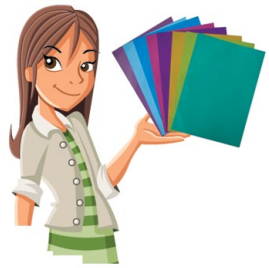

Elif, matematik dersinde öğrendiği geometrik cisim modellerini masanın üzerine sıralıyor. Elif'in masasının üzerine sıraladığı geometri cisimleri inceleyelim.

kare prizma	kare prizma	küre	kare prizma	kare prizma	küre

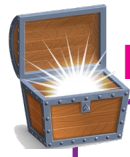

- Elif, kestiği geometrik cisimleri bir kurala göre sıralamıştır.
- Elif'in sıralaması iki kare prizma, bir küreden oluşmaktadır.
- Sıralama küreden sonra tekrar iki kare prizma ile devam eder.

BİLGİ SANDIĞI

Nesneleri belirli bir kurala göre sıralamaya örüntü denir.

üçgen prizma	küp	küre	üçgen prizma	küp	küre

- Elif'in ikinci örüntüsü bir kurala göre sıralanmıştır.
- Örüntü sırasıyla; üçgen prizma, küp ve küreden oluşmaktadır.
- Örüntüyü devam ettirmek için küreden sonra sırasıyla üçgen prizma ve küp gelmelidir.

Etkinlik-36

1 Aşağıdaki örüntüleri çizerek devam ettiriniz.

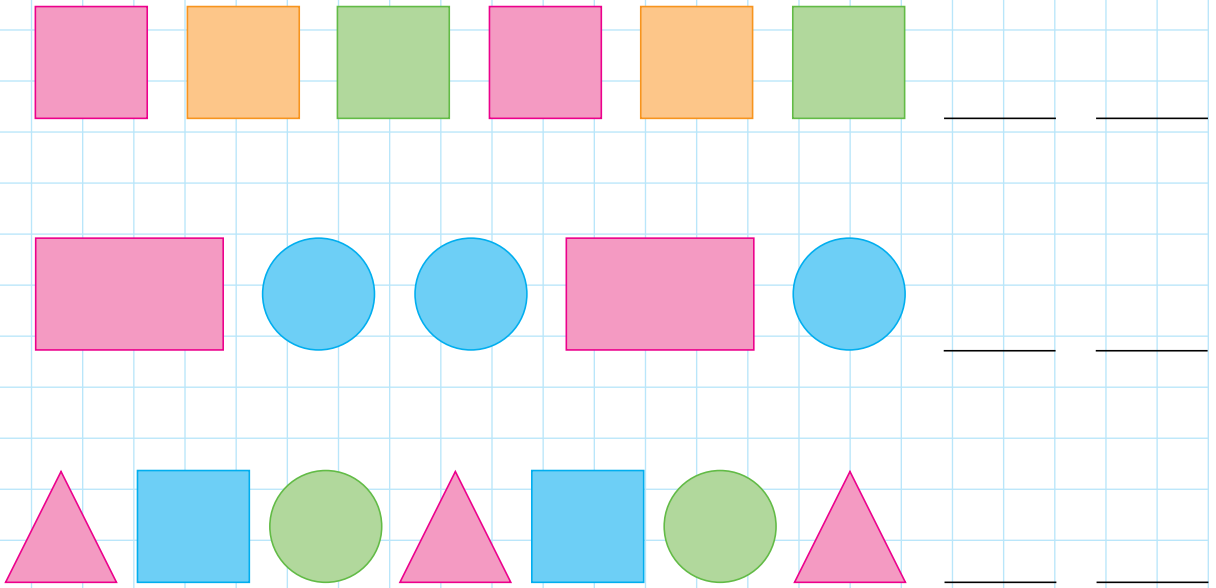

2 Aşağıdaki örüntüleri boyayarak devam ettiriniz.

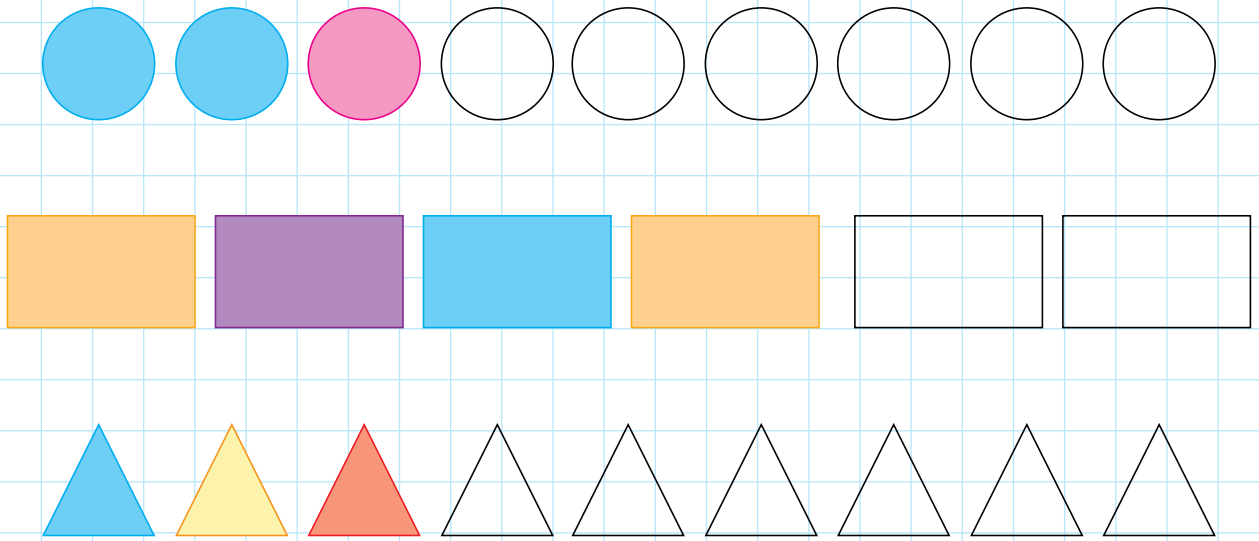

1. Dişimiz ağrıdığında nereye gideriz?

A) Aile doktoruna

B) Diş doktoruna

C) Göz doktoruna

2. Hasta olmamızı önlemeye çalışan, hastalıklarımızı teşhis ve tedavi eden meslek dalı.

Yukarıda tanımlanan meslek hangi seçenekte verilmiştir?

A) Hemşire

B) Hasta bakıcı

C) Doktor

3.

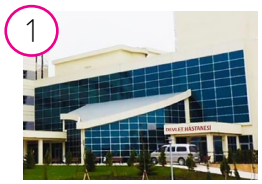

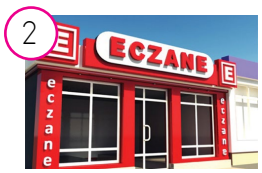

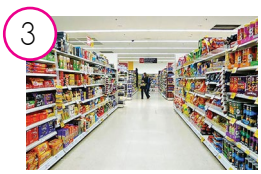

Yukarıdaki kurumlardan hangisi sağlığımızla ilgili değildir?

A) 3 B) 2 C) 1

4. Yaz aylarında aşağıdaki meyvelerden hangisini yemeliyiz?

A)

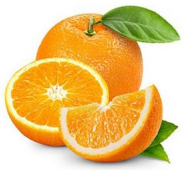

B)

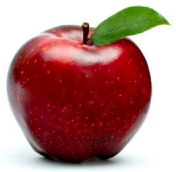

C)

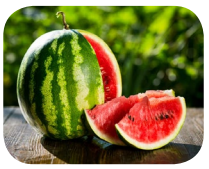

5.

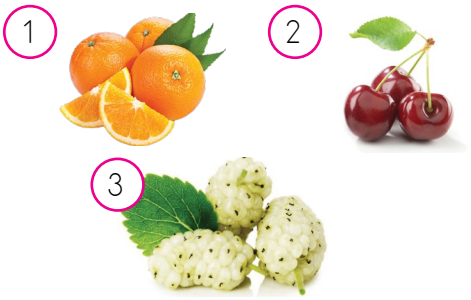

Yukarıdakilerden hangisi kış meyvesidir?

A) 1 B) 2 C) 3

6. Yağmurlu havalarda hangisini kullanmayız?

A) Çizme B) Şemsiye

C) Terlik

7. Doktorun yazdığı ilaçları hazırlayan ve satan kimseye ..... denir.

Yukarıdaki cümlede noktalı yere hangisi gelmelidir?

A) doktor B) eczacı

C) hemşire

8. Aşağıdaki ifadelerden hangisi doğrudur?

A) Kış aylarında kalın ve koyu renkli giysiler giymeliyiz.

B) Kış ayında en çok karpuz tüketilir.

C) Yaz aylarında atkı ve bere takarız.

9. Aşağıdakilerden hangisi sağlıkla ile ilgili bir kurumdur?

A) Postane

B) Hastane

C) Kütüphane

10. Yaz aylarında aşağıdaki giysilerden hangisinin giyilmesi uygun olur?

A) 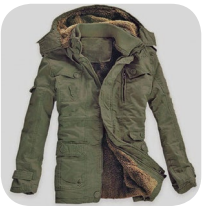

B) 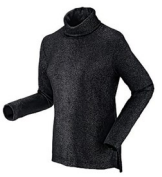

C) 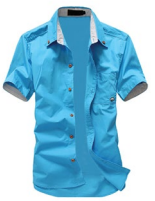

11. Aşağıdakilerden hangisi sağlıkla ilgili bir meslek değildir?

A) Avukatlık

B) Doktorluk

C) Hemşirelik

12. Aşağıdaki sebzelerden hangisi yaz aylarında yetişmez?

A) Taza fasulye

B) Ispanak

C) Domates

TEST 21	1.B	2.C	3.A	4.C	5.A	6.C	7.B	8.A	9.B	10.C	11.A	12.B